Fiche élaborée par Elsa Baggenstos, professeur à Numéro 1 Scolarité

CE2 Mathématiques

Les solides

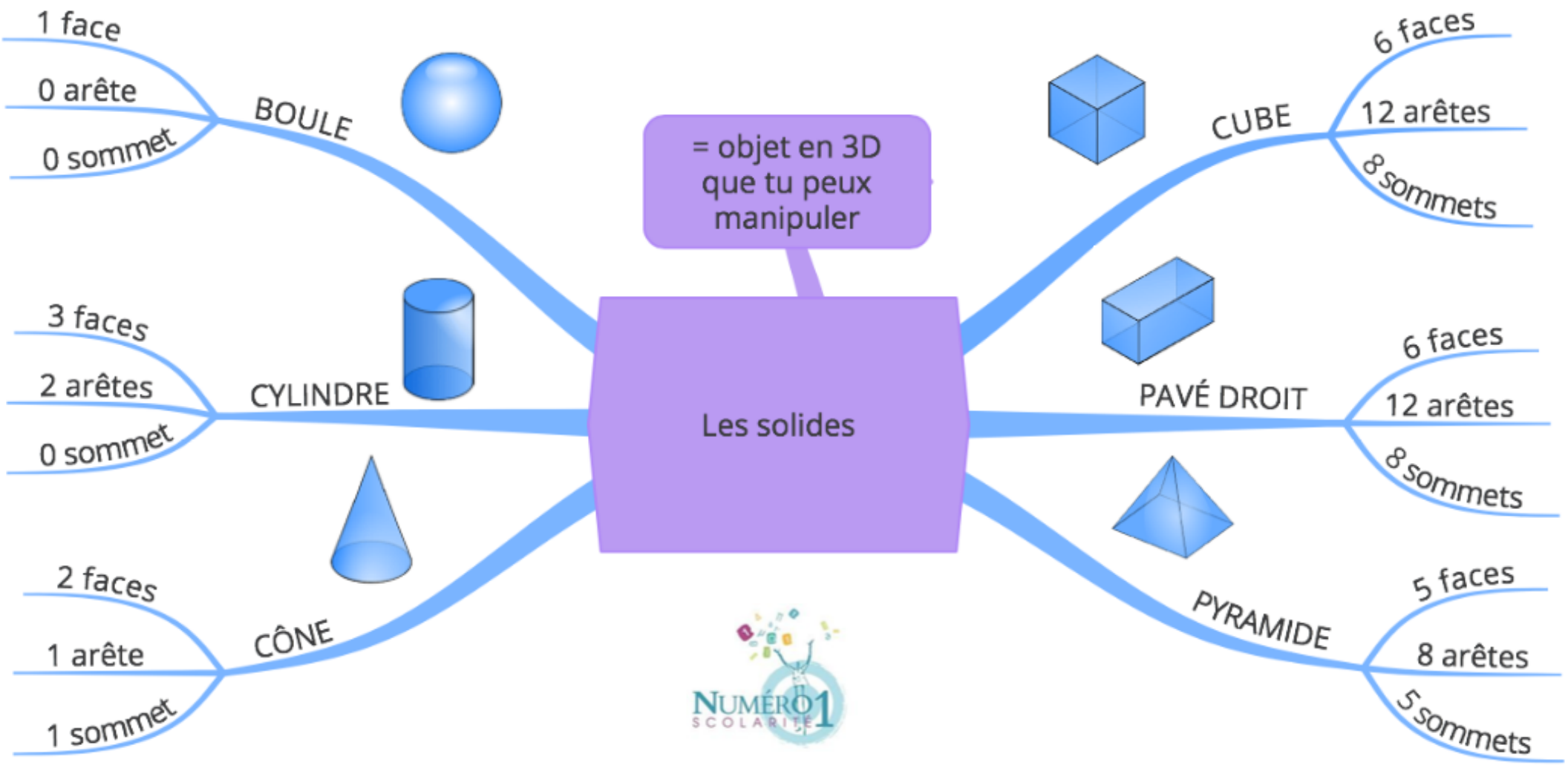

Les solides

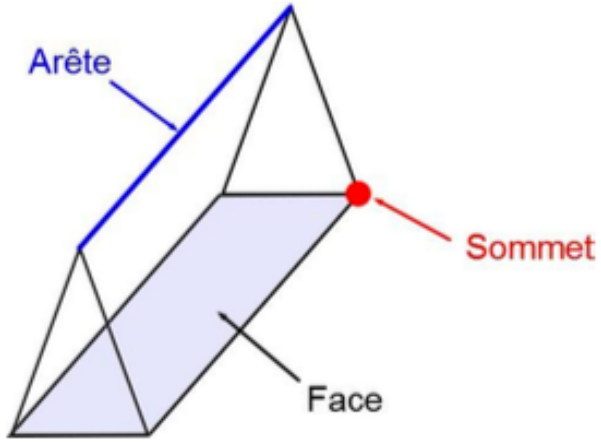

Un solide est un objet que tu peux manipuler.

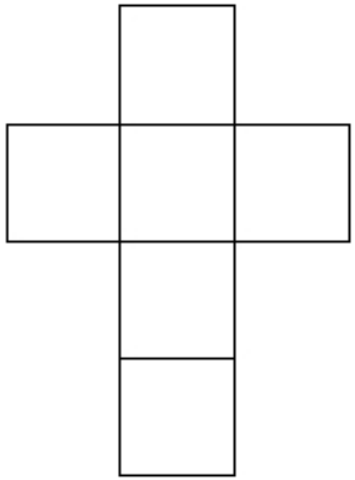

Tu le reconnais grâce à :

- **ses faces** : formes planes qui délimitent le solide
- **ses arêtes** : segments qui se trouvent à l'intersection de 2 faces
- **ses sommets** : points qui relient plusieurs arêtes

Pour mieux observer les formes qui constituent un solide, tu peux le déplier et le représenter sous forme d'un patron.

Exemple : le patron d'un cube

	Noms	Nombre de faces	Nombre d'arêtes	Nombre de sommets
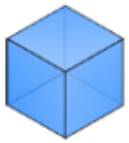	*Un cube*	6	12	8
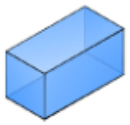	*Un pavé droit*	6	12	8
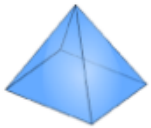	*Une pyramide*	5	8	5
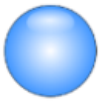	*Une boule*	1	0	0
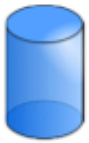	*Un cylindre*	3	2	0
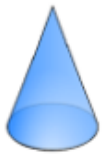	*Un cône*	2	1	1

Je m’exerce :

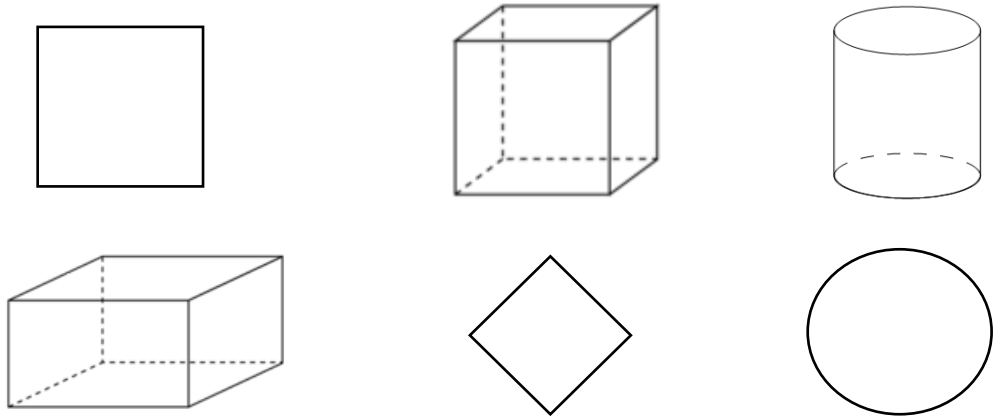

<u>Exercice 1 :</u> Colorie en vert les figures qui ne sont pas des solides :

<u>Exercice 2 :</u> Relie les objets suivants au solide qui lui ressemble :

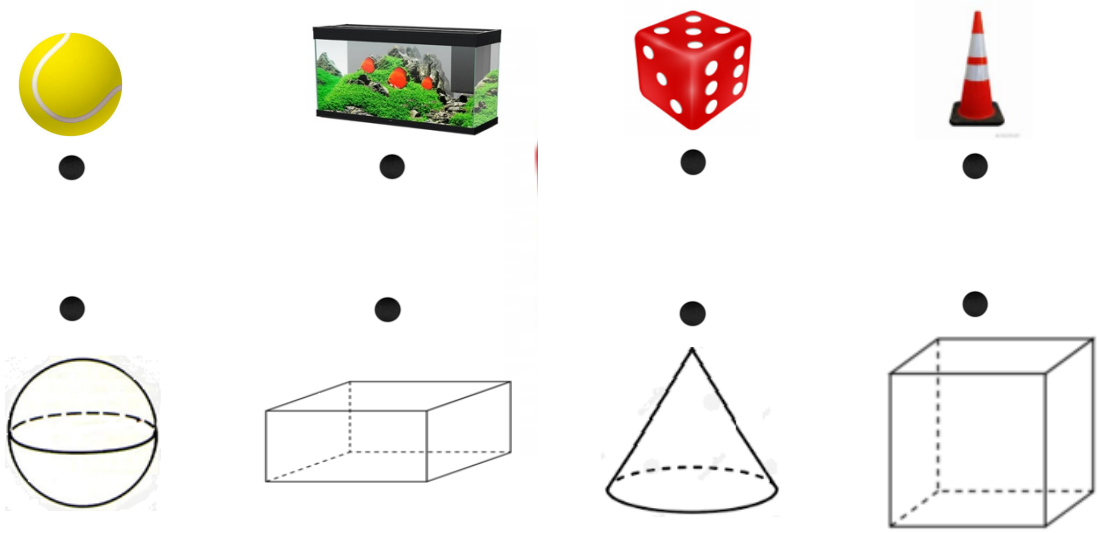

<u>Exercice 3 :</u> Complète le tableau suivant :

	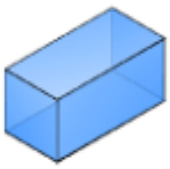	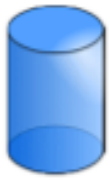	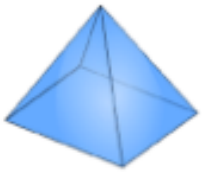
Nom du solide			
Nombre de faces			
Nombre de sommets			
Nombre d’arêtes			

Les corrections :

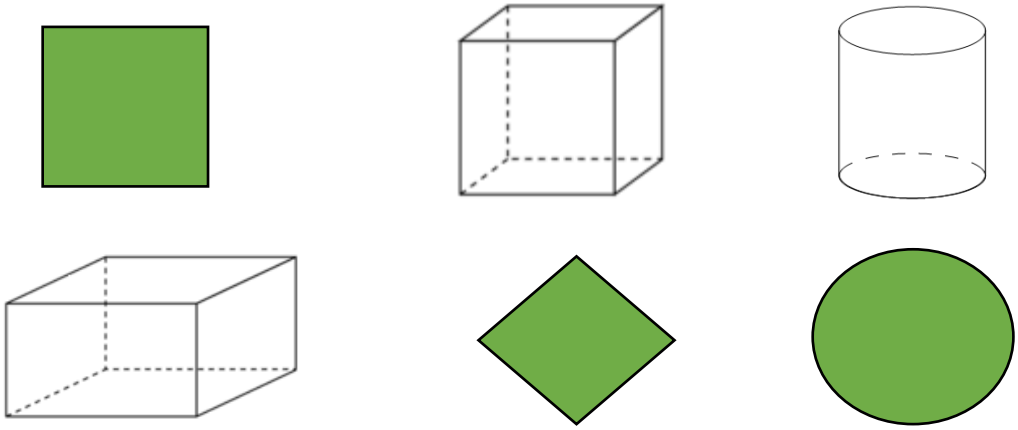

<u>Exercice 1 :</u> Colorie en vert les figures qui ne sont pas des solides :

<u>Exercice 2 :</u> Relie les objets suivants au solide qui lui ressemble :

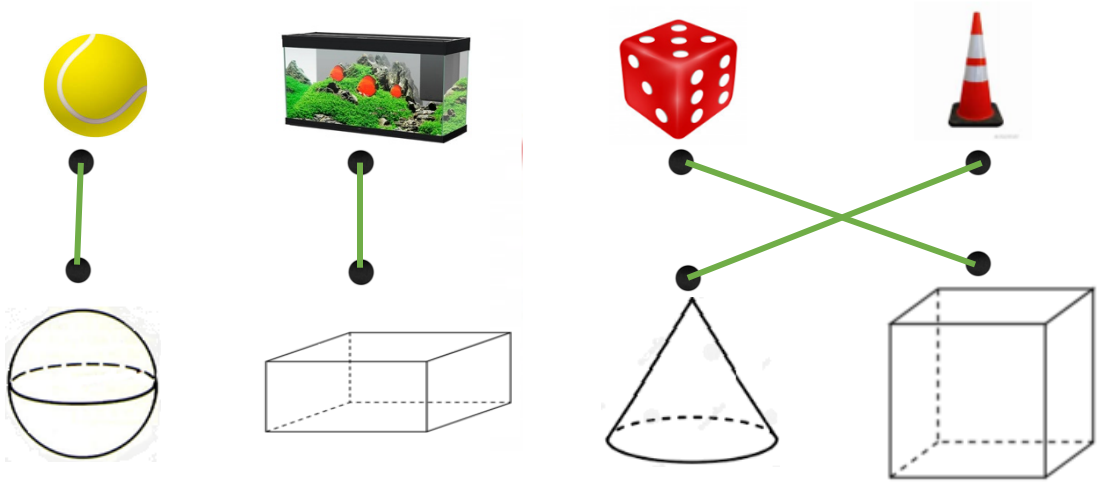

<u>Exercice 3 :</u> Complète le tableau suivant :

	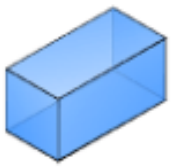	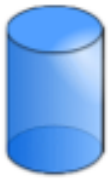	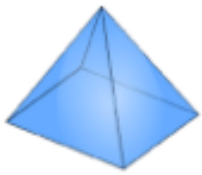
Nom du solide	Le pavé droit	Le cylindre	La pyramide
Nombre de faces	6	3	5
Nombre de sommets	8	0	5
Nombre d'arêtes	12	2	8